Reglas

¿Cuál de las siguientes series de flechas siguen la siguiente regla?
Las flechas combinadas, sin cambiar su dirección, forman una imagen con significado.

A.

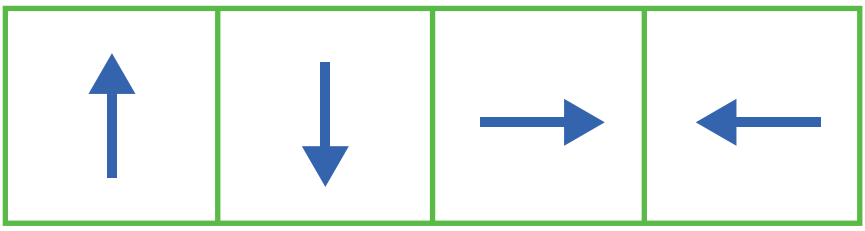

B.

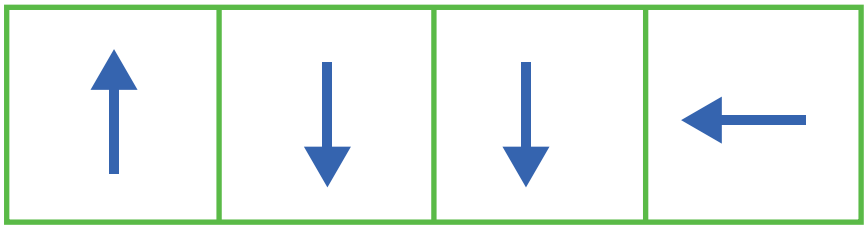

C.

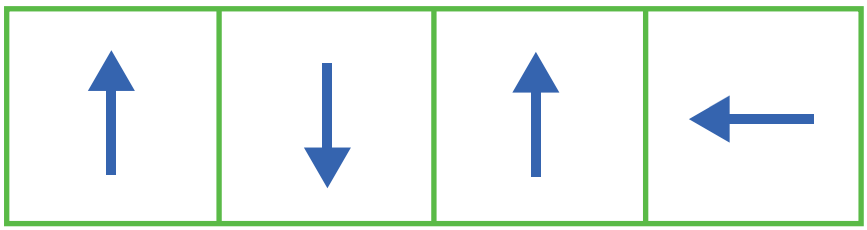

D.

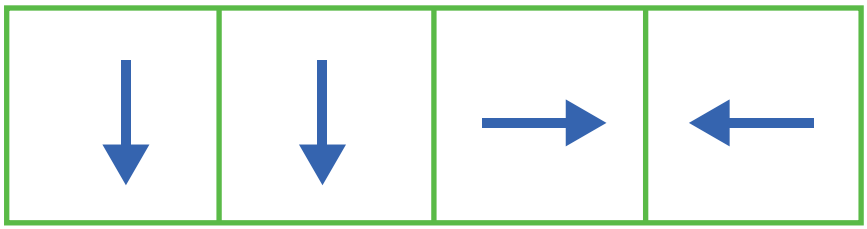

© Copyright Catalina Hoffmann 2020